Субтест 2. «Завершение фигуры».

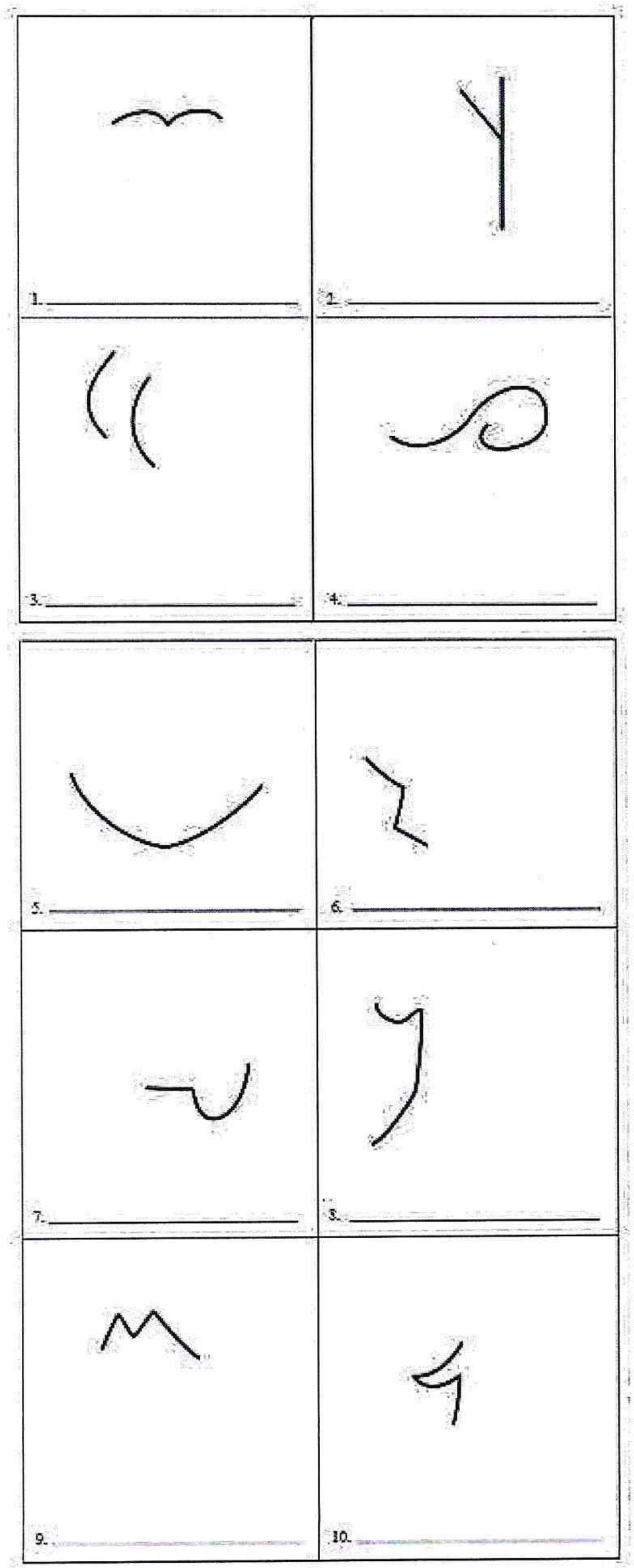

Дорисуйте десять незаконченных стимульных фигур. А так же придумать название к каждому рисунку.